Media Pembelajaran

Kelas 4
Tema 4 : Berbagai Pekerjaan
Subtema 2 : Pekerjaan di sekitarku
pembelajaran 1

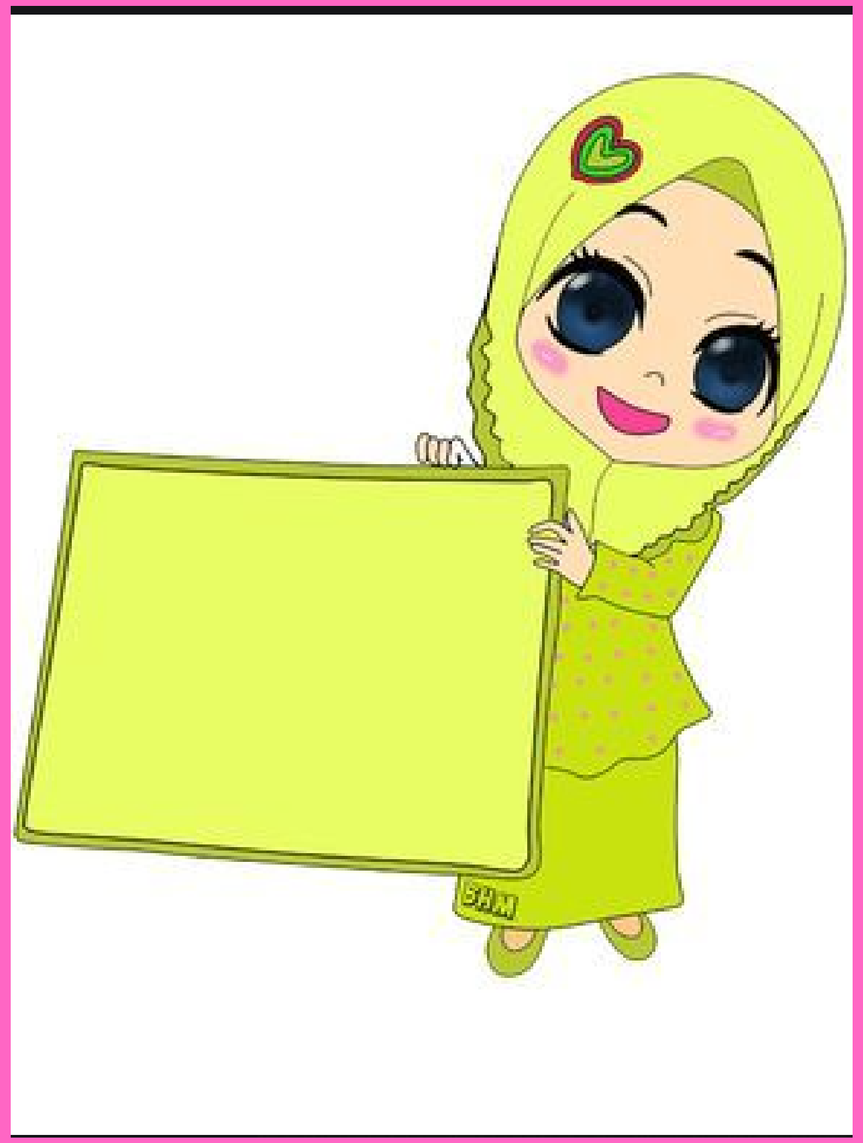

Tujuan Pembelajaran

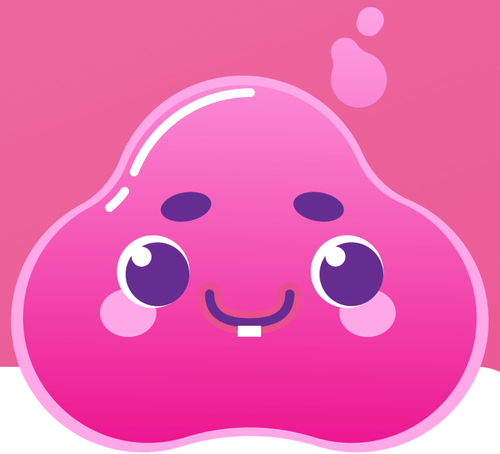

IPA

Menuliskan contoh pemanfaatan teknologi yang ramah lingkungan bagi kelestarian sumber daya alam.

IPS

siswa dapat Mengidentifikasi kegiatan ekonomi dan hubungannya dengan bidang pekerjaan di lingkungan

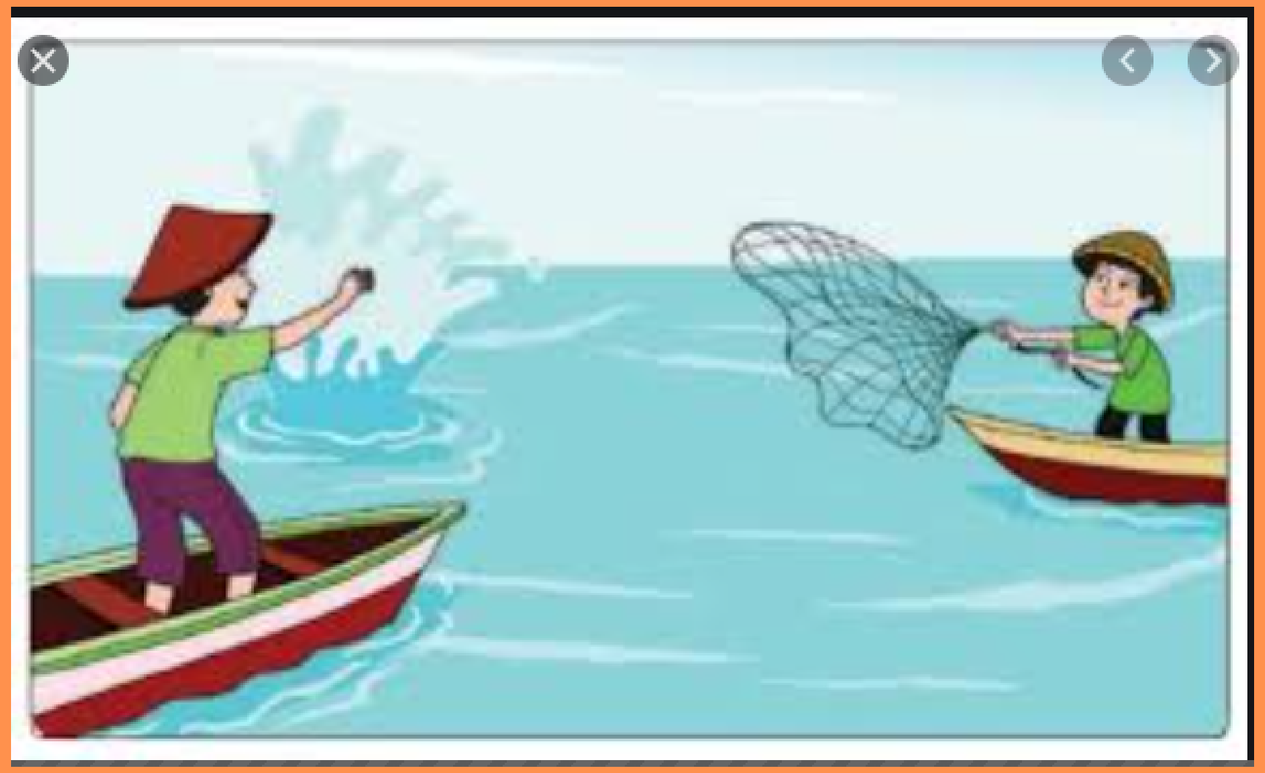

Pernahkah kalian melihat nelayan yang sedang mencari ikan ?

apa saja yang nelayan gunakan untuk menangkap ikan ?

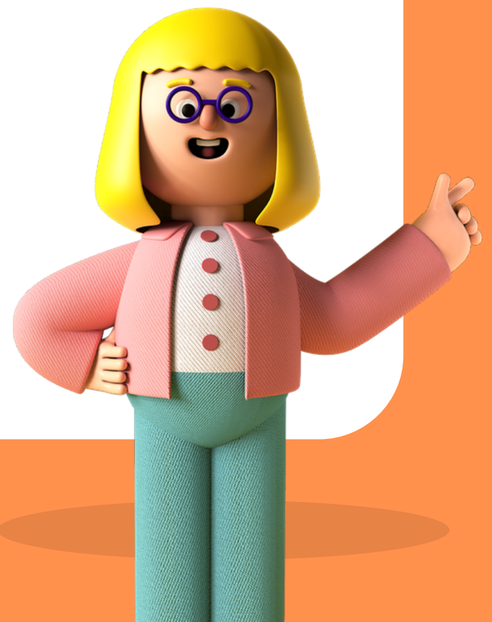

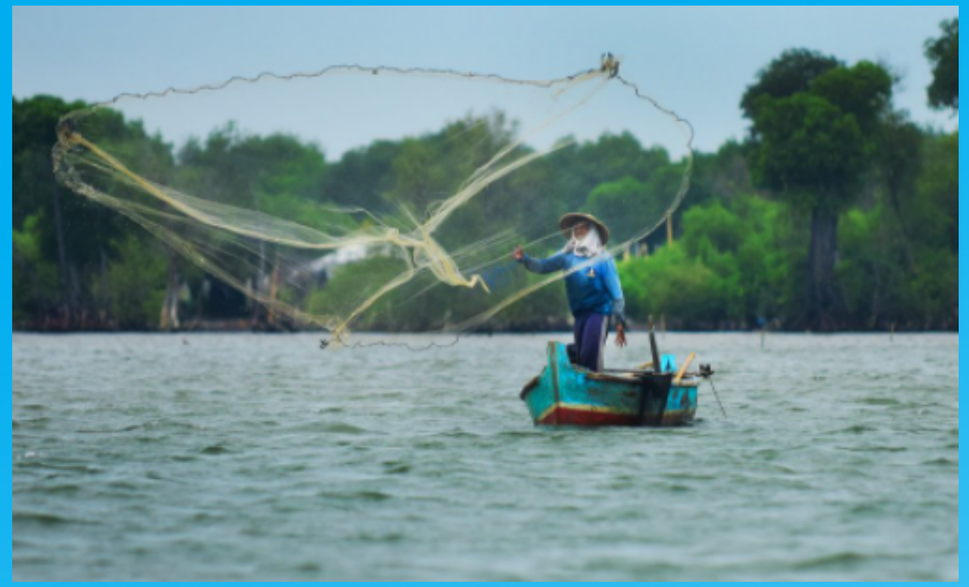

Para nelayan tradisional masih menggunakan teknologi sedrhana untuk menangkap ikan. Mereka menggunakan sampan atau perahu kayu saat berlayar menangkap ikan. Sampan tersebut berlayar dengan mengandalkan angin dan pasangsurut air laut. Jika air laut surut maka para nelayan berlayar mencari ikan. Mereka juga masih menggunakan peralatan sederhana

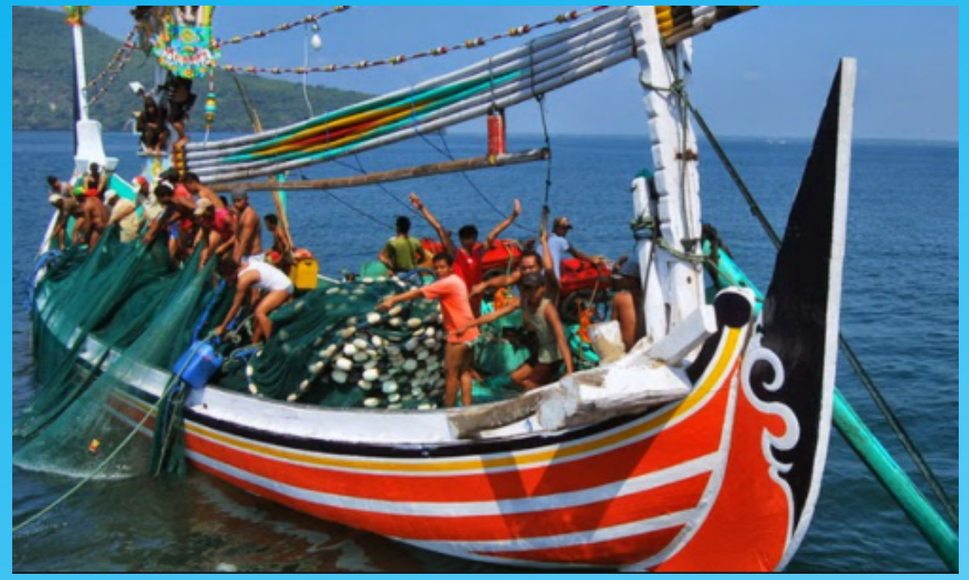

Nelayan yang lebih modern menggunakan kapal bermotor atau perahu besar untuk berlayar menangkap ikan. Kapal tersebut dijalankan dengan mesin sehingga membutuhkan bahan bakar. Nelayan modern sudah menggunakan peralatan yang canggih untuk menangkap ikan.

peralatan nelayan tradisional : jala/jaring, alat pancing, bubu, dan tombak

peralatan nelayan modern : radar, pukat, racun dan bom

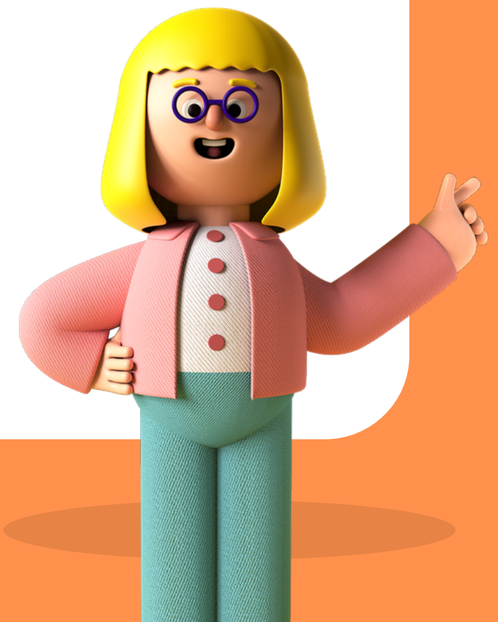

CARILAH PERSAMAAN DAN PERBEDAAN ANTARA NELAYAN TRADISIONAL DAN NELAYAN MODERN

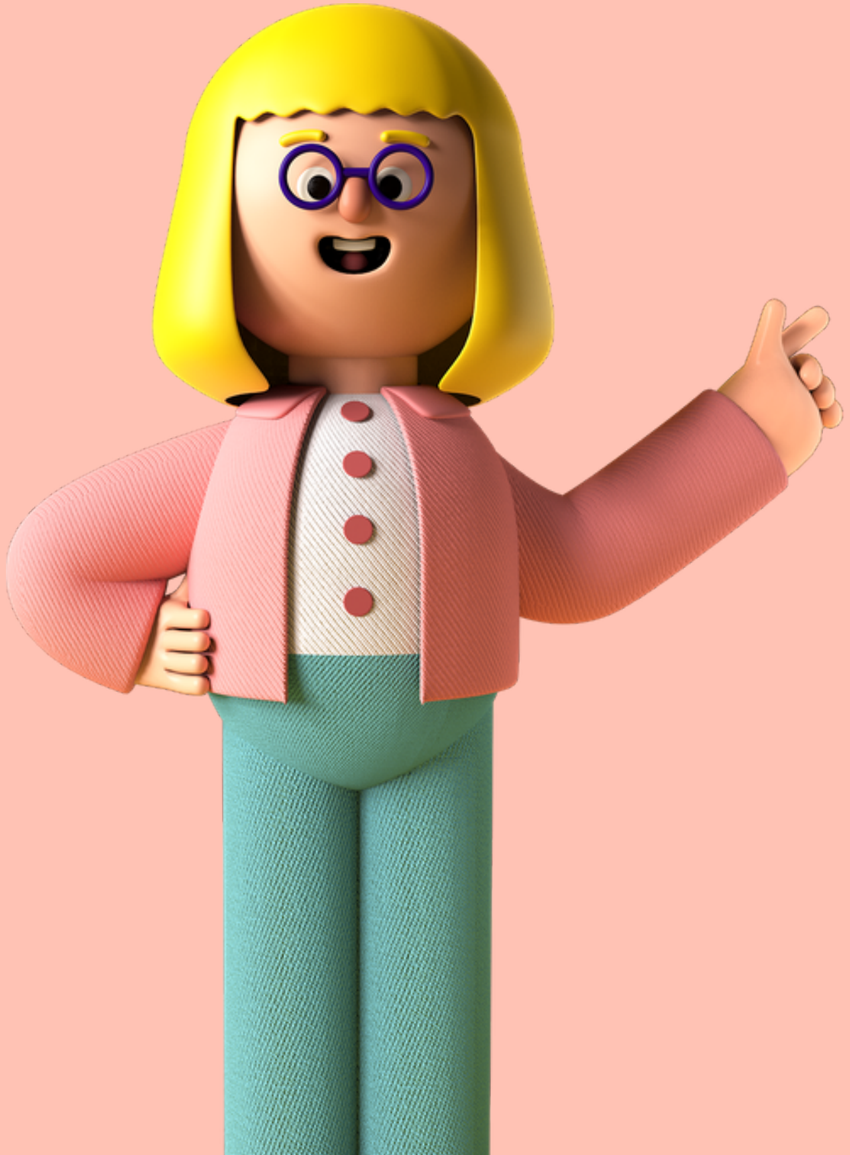

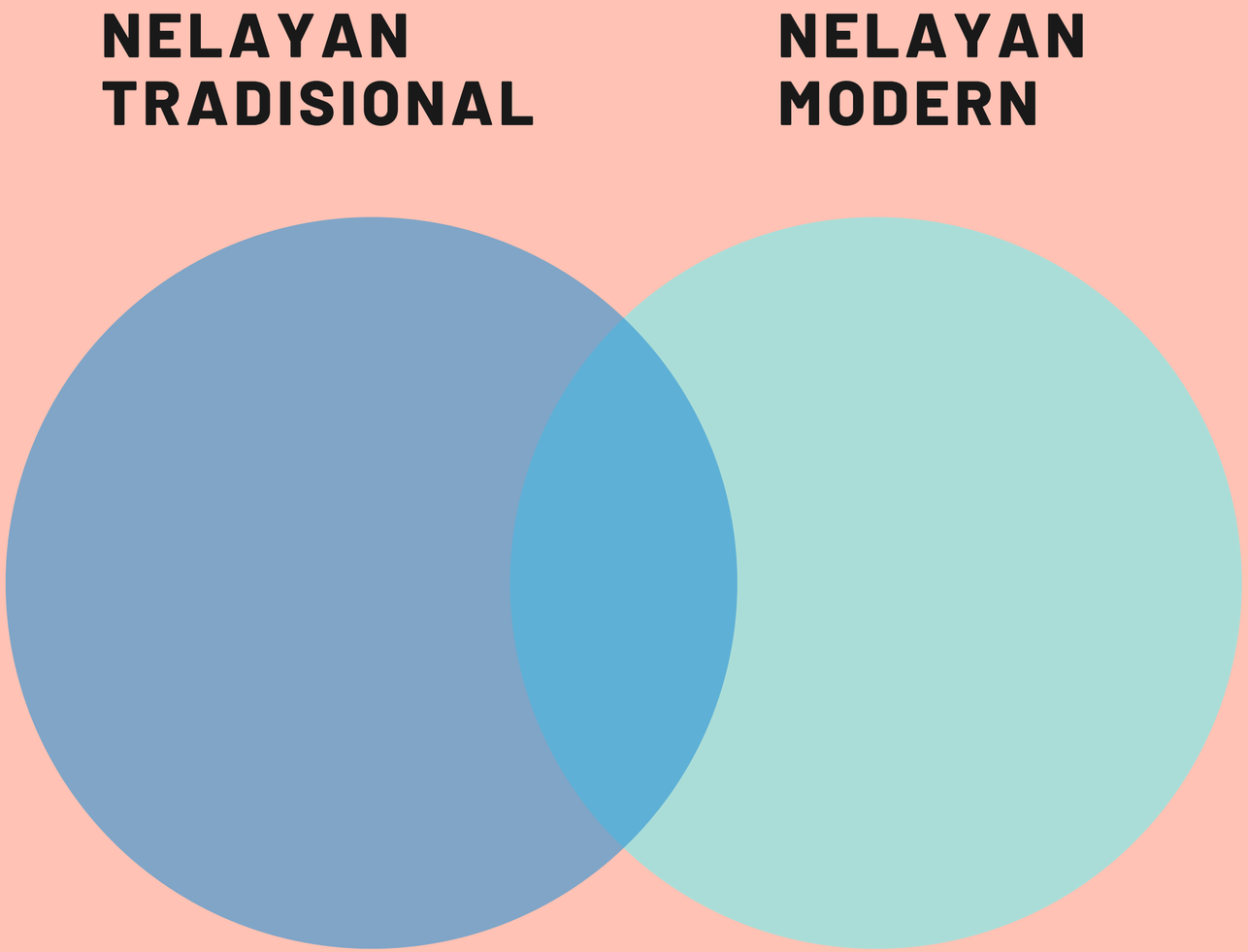

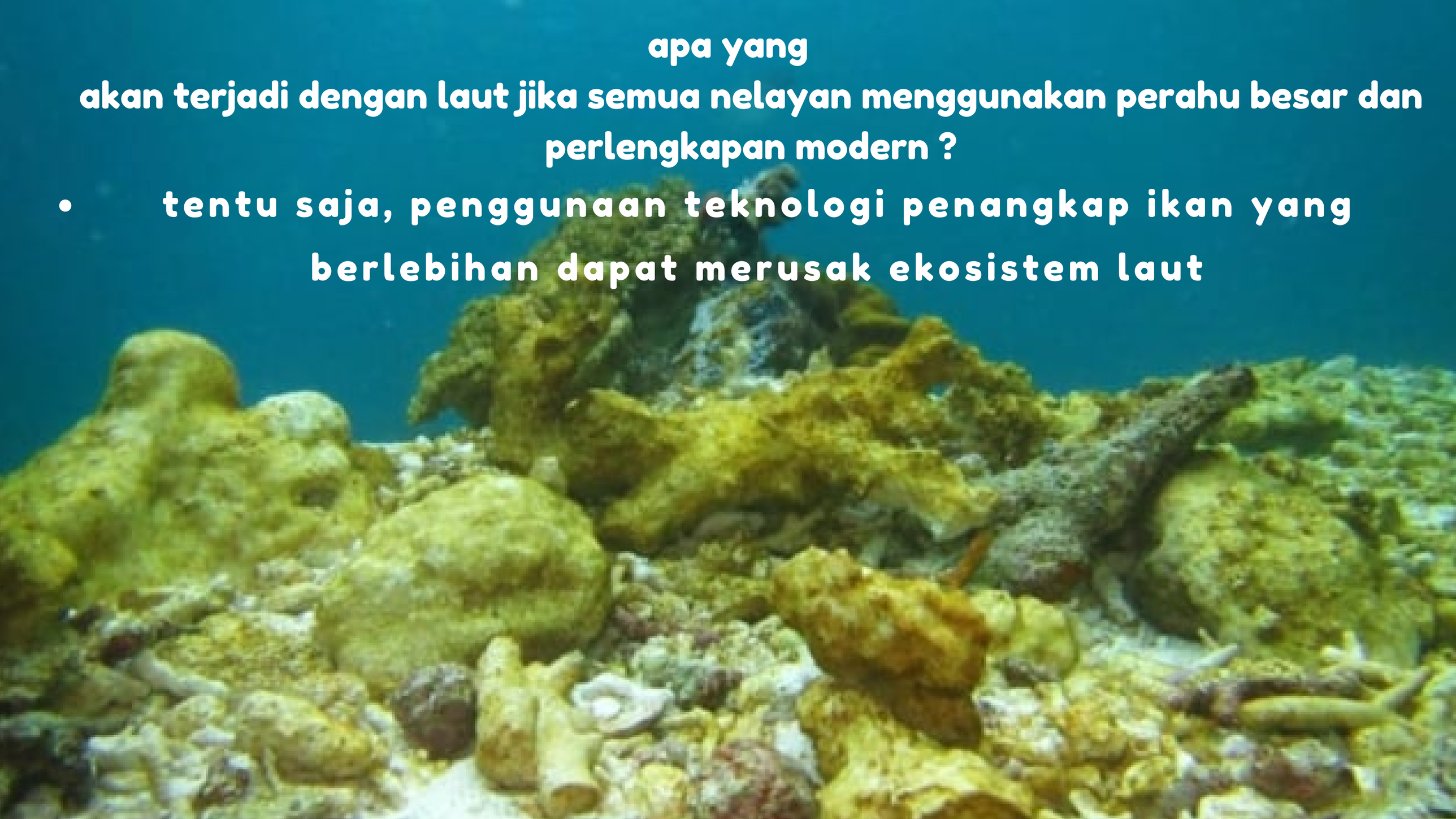

apa yang
akan terjadi dengan laut jika semua nelayan menggunakan perahu besar dan perlengkapan modern ?

- tentu saja, penggunaan teknologi penangkap ikan yang berlebihan dapat merusak ekosistem laut

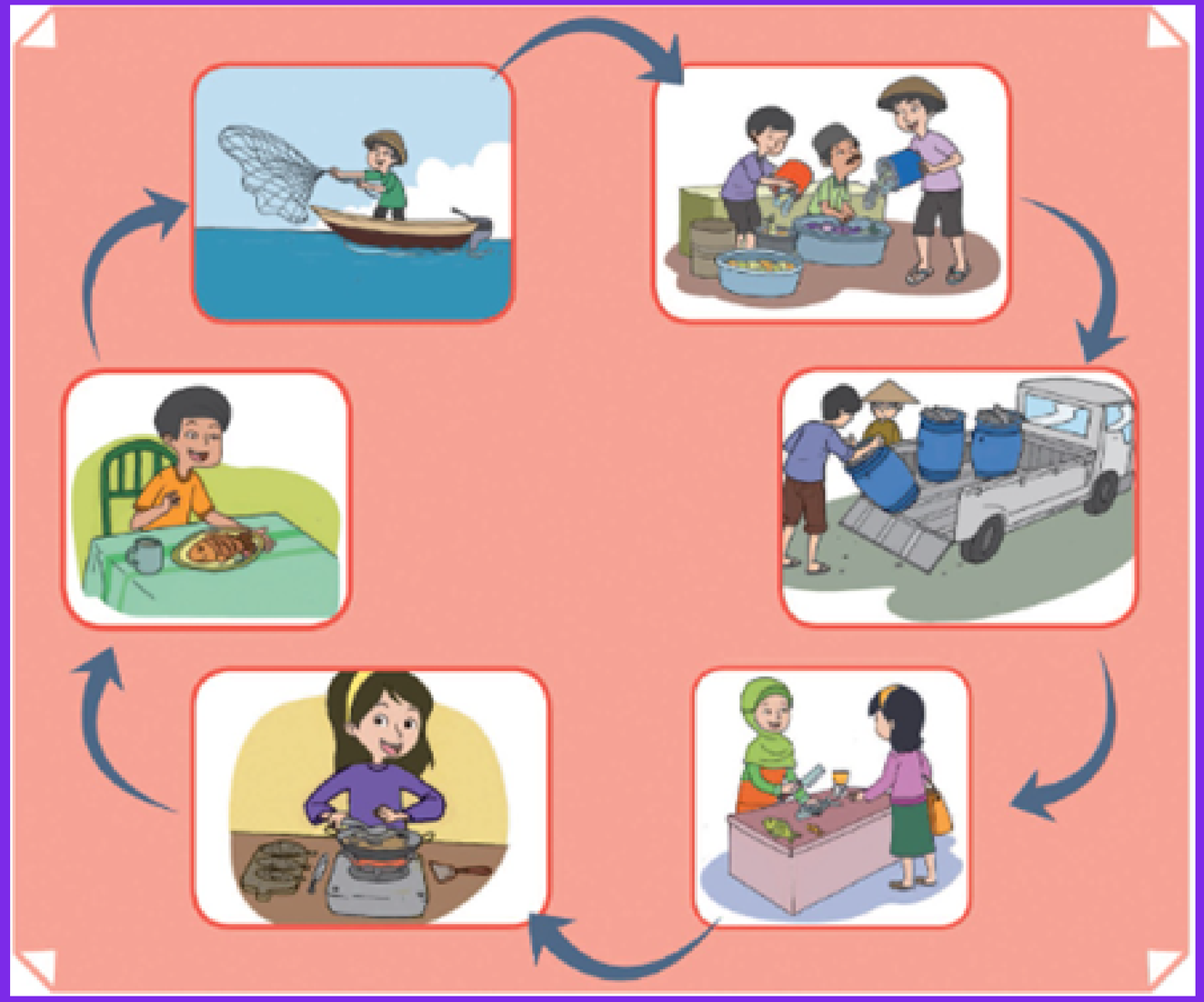

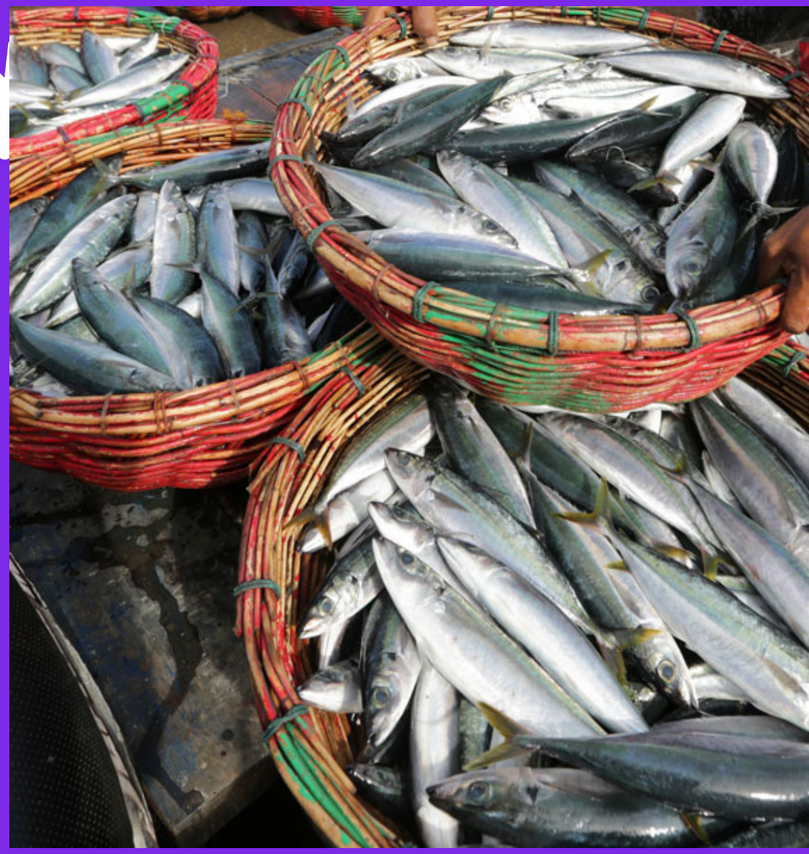

tahukah kalian, bagaimana ikan bisa kita makan? mari kita perhatikan gambar berikut ini !

Hasil tangkapan ikan dijual ke pedagang ikan di pelelangan ikan. Kemudian ikan diantarkan ke pasar atau ke pabrik pengolahan ikan. di pasar, ikan akan dibeli oleh konsumen dan akhirnya dimasak oleh ibu di rumah untuk kita makan.

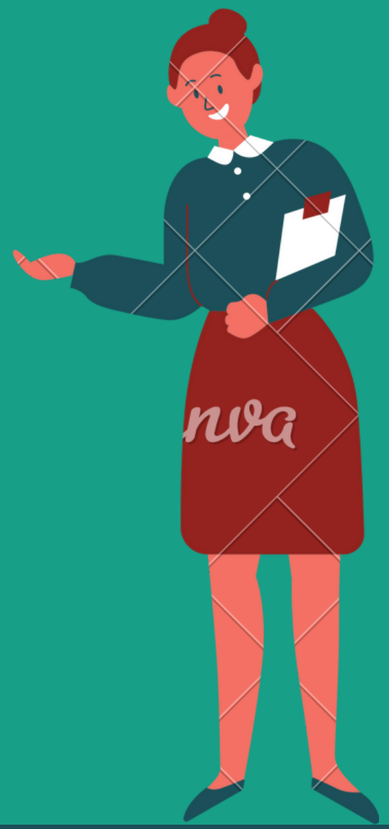

sekarang, coba diskusikan, kegiatan ekonomi apa saja yang mungkin terjadi berdasarkan gambar di atas !

terimakasih.....